คณิตอนุบาลรวมทักษะ

หน้า 1 : นับจำนวนสัตว์

ชื่อ _____ วันที่ _____

☆ นับจำนวนสัตว์ แล้ววงกลมคำตอบ

1.

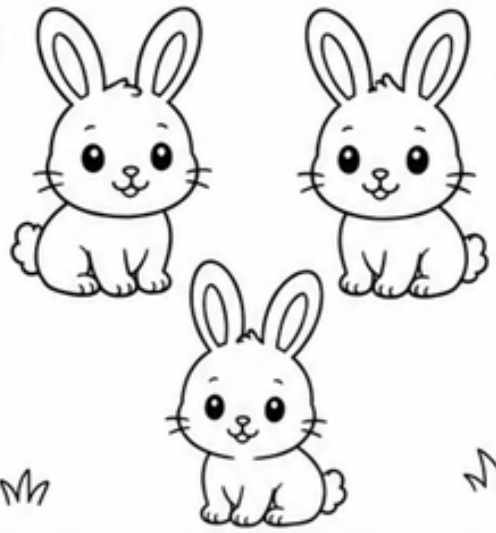

2 3 4

2.

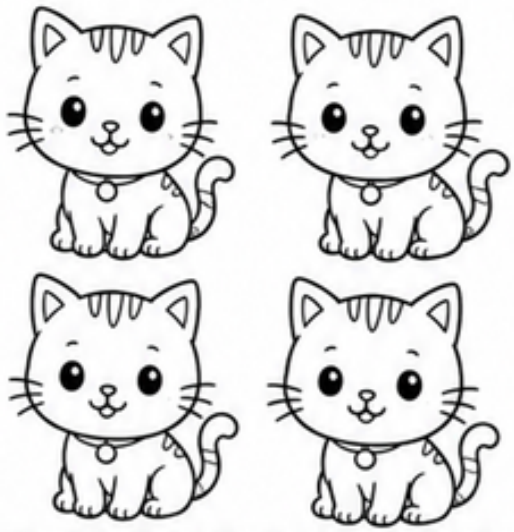

3 4 5

3.

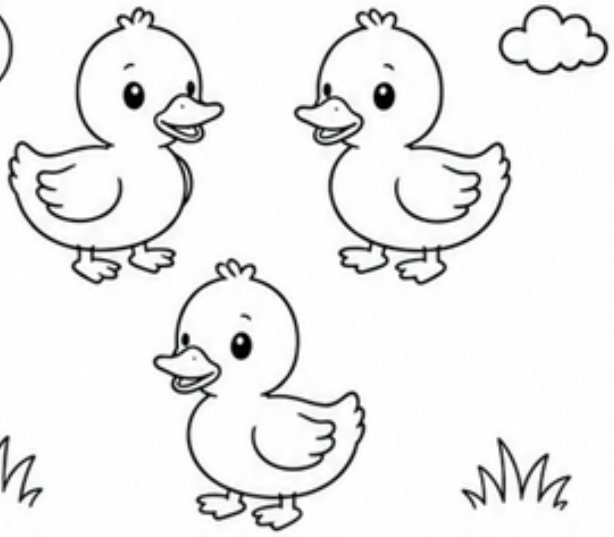

1 3 4

4.

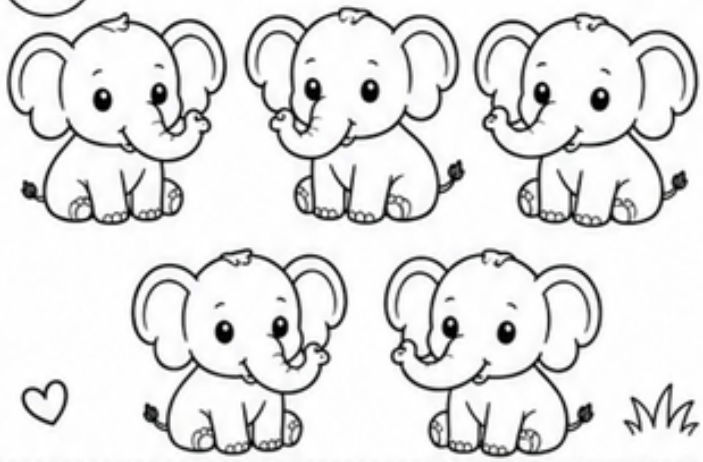

4 5 3

ผู้ปกครองช่วยอ่านโจทย์ให้เด็กได้

คณิตอนุบาลรวมทักษะ

หน้า 2 : ลากเส้นจับคู่

ชื่อ _____ วันที่ _____

☆ ลากเส้นจับคู่ตัวเลขกับจำนวนสัตว์

1 •

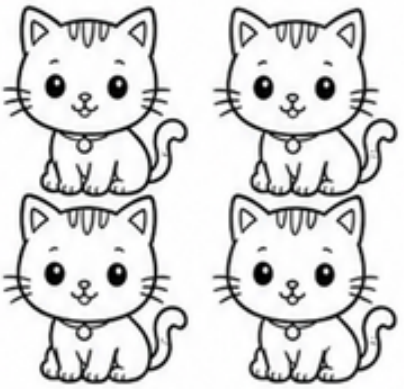

2 •

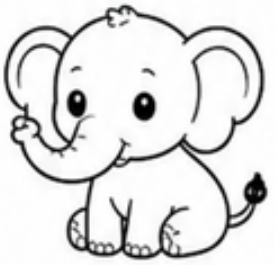

3 •

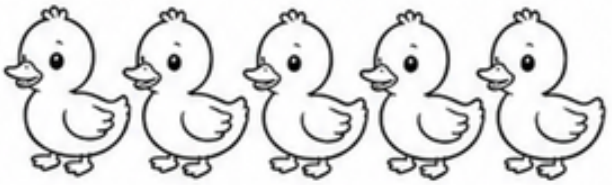

4 •

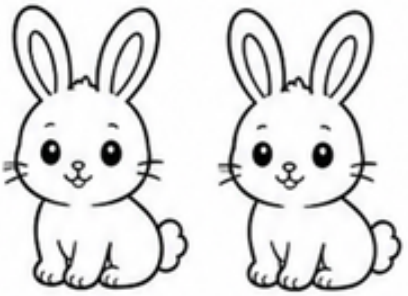

5 •

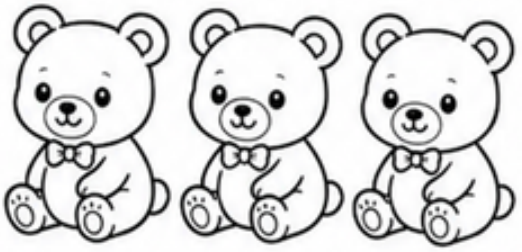

ผู้ปกครองช่วยอ่านโจทย์ให้เด็กได้

คณิตอนุบาลรวมทักษะ

หน้า 3 : ฝึกเขียนตัวเลข

ชื่อ _____ วันที่ _____

ฝึกเขียนตามรอยประ และนับจำนวนสัตว์

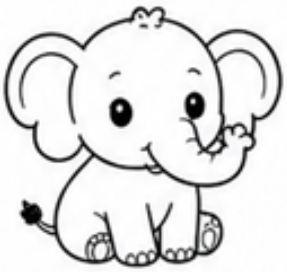

1 1 1 1 1

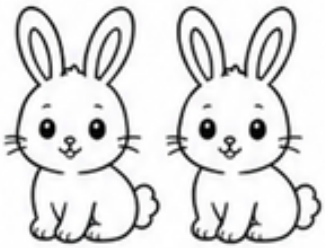

2 2 2 2 2

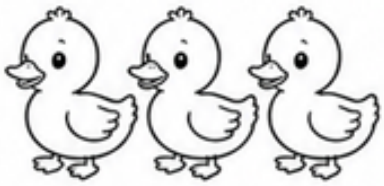

3 3 3 3 3

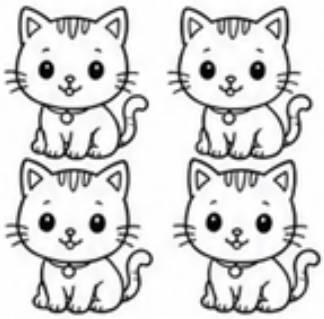

4 4 4 4 4

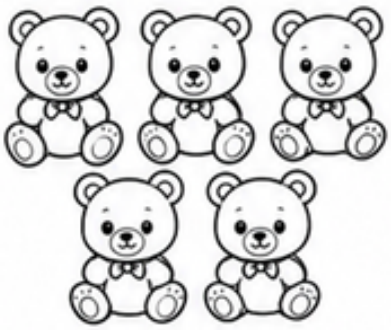

5 5 5 5 5

ผู้ปกครองช่วยอ่านโจทย์ให้เด็กได้

คณิตอนุบาลรวมทักษะ

หน้า 4 : มากกว่า - น้อยกว่า

ชื่อ _____ วันที่ _____

วงกลมกลุ่มที่มีจำนวนมากกว่า

1

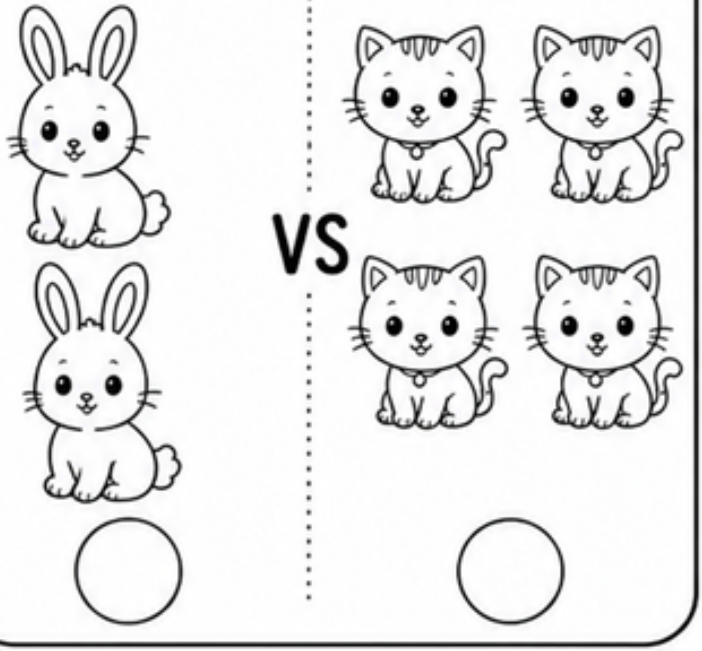

2

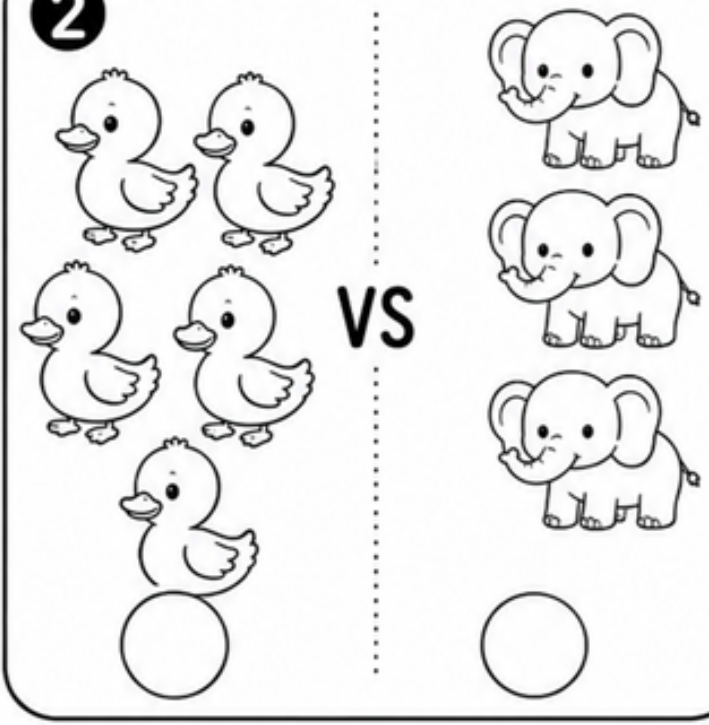

3

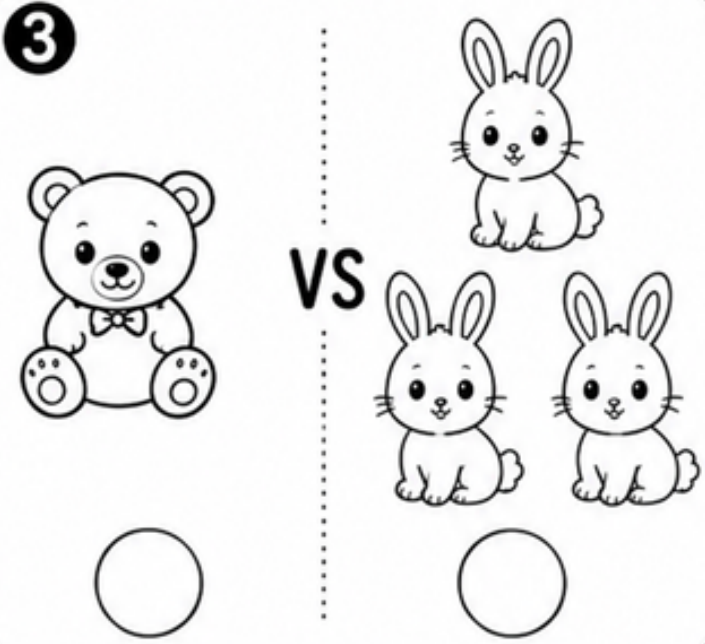

4

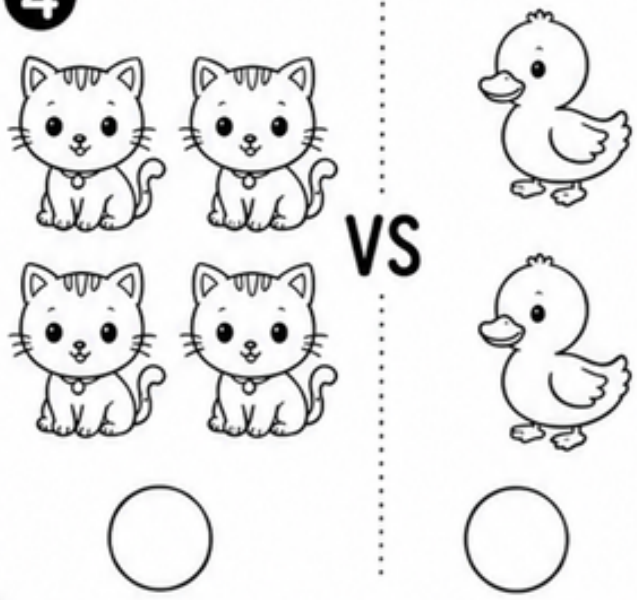

ผู้ปกครองช่วยอ่านโจทย์ให้เด็กได้

คณิตอนุบาลรวมทักษะ

หน้า 5 : บวกเลขง่าย ๆ

ชื่อ _____ วันที่ _____

นับจำนวนสัตว์ แล้ววงกลมคำตอบ

1.

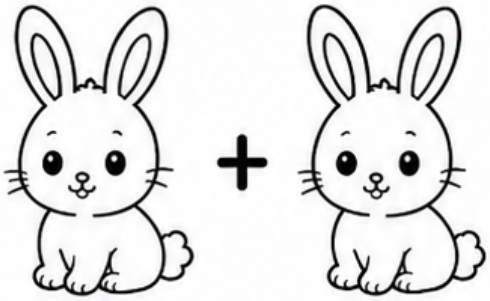

1 2 3

2.

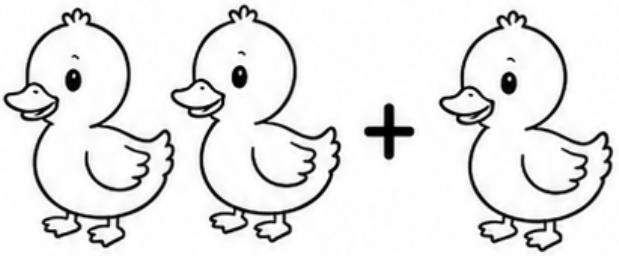

2 3 4

3.

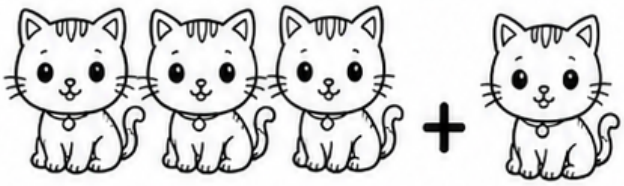

3 4 5

4.

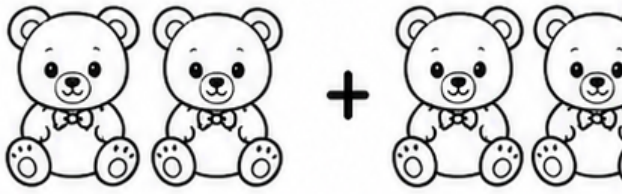

3 4 5

ผู้ปกครองช่วยอ่านโจทย์ให้เด็กได้